Математическое развитие

Задание 1

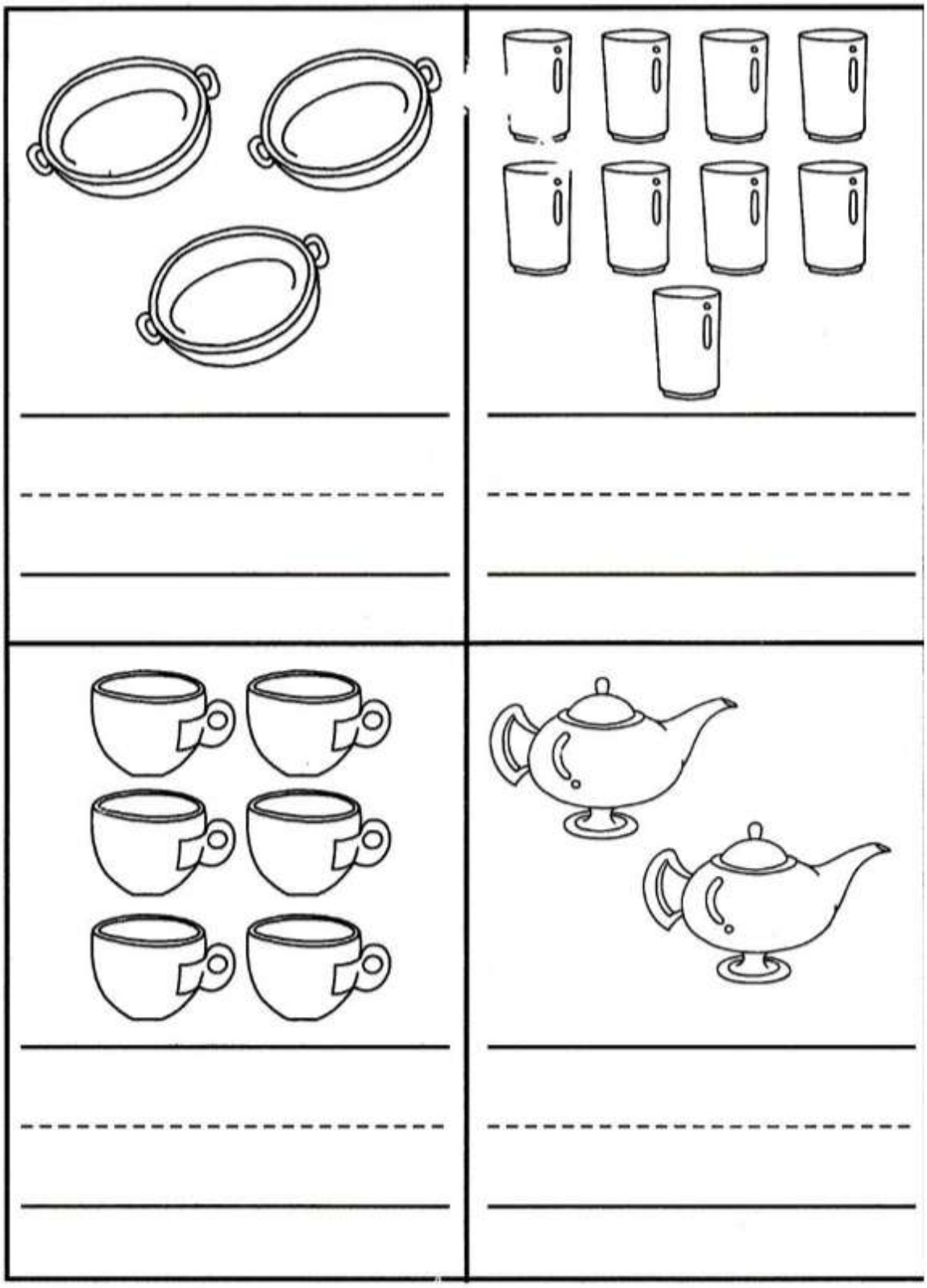

СЧИТАЛОЧКА НА КУХНЕ

Сколько предметов в каждом прямоугольнике?

Ответ напиши словами.

Задание 2

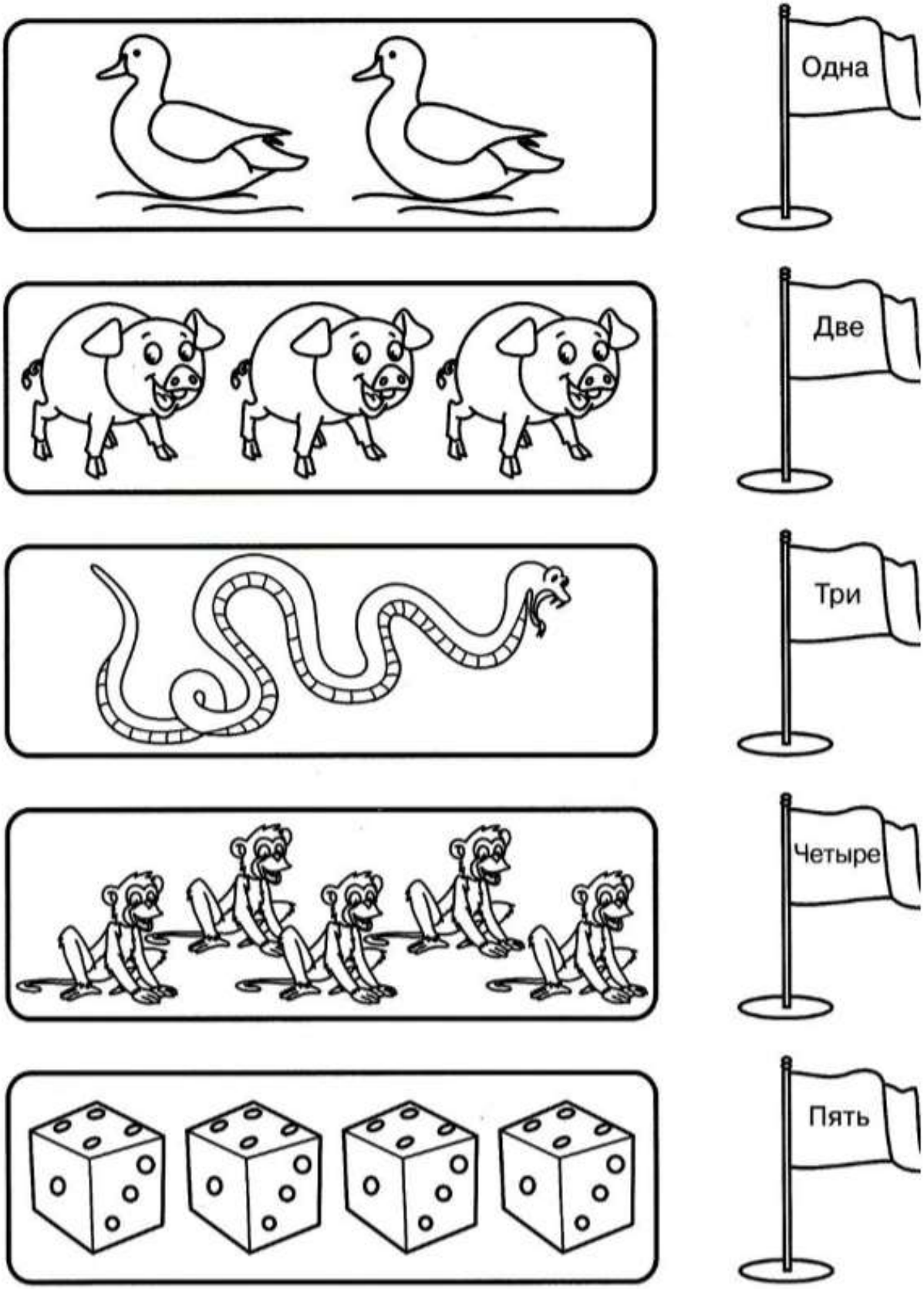

СЧИТАЛОЧКА

Сколько картинок в каждой рамке?

Соедини линиями рамки и соответствующие флажки

Задание 3

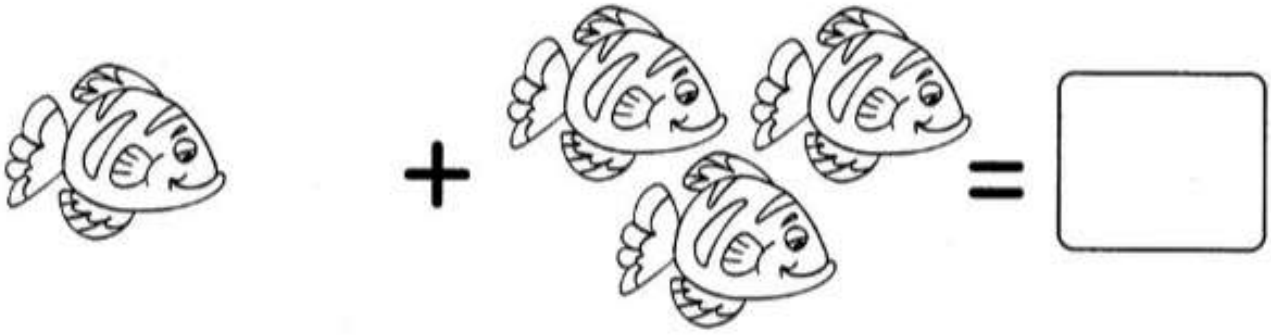

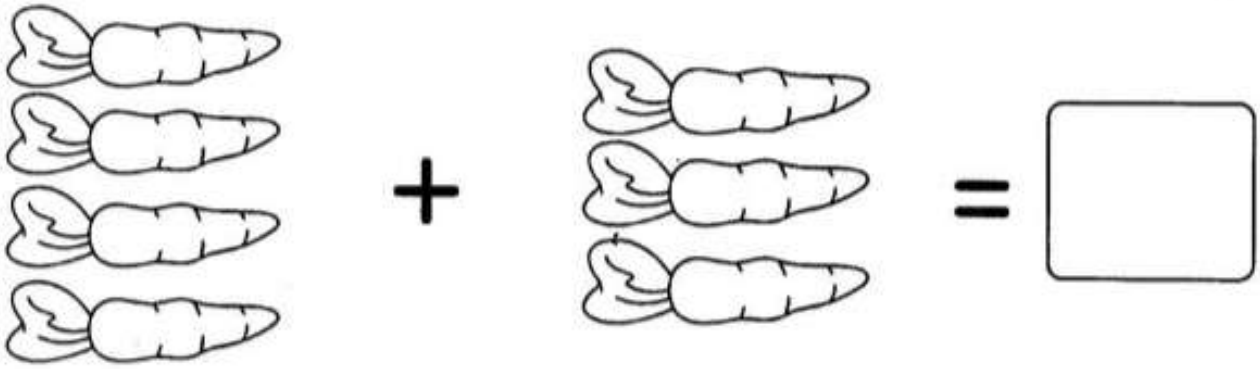

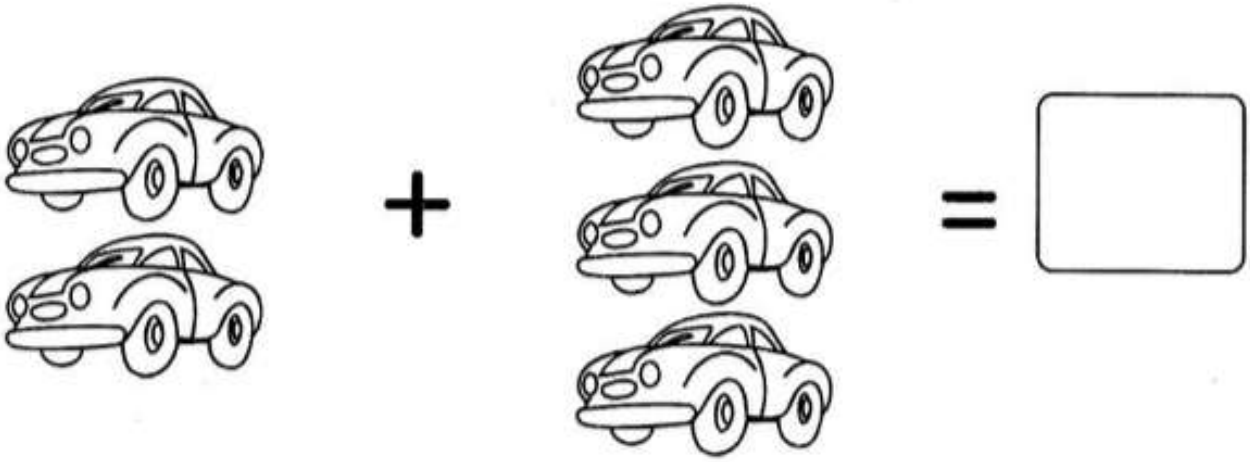

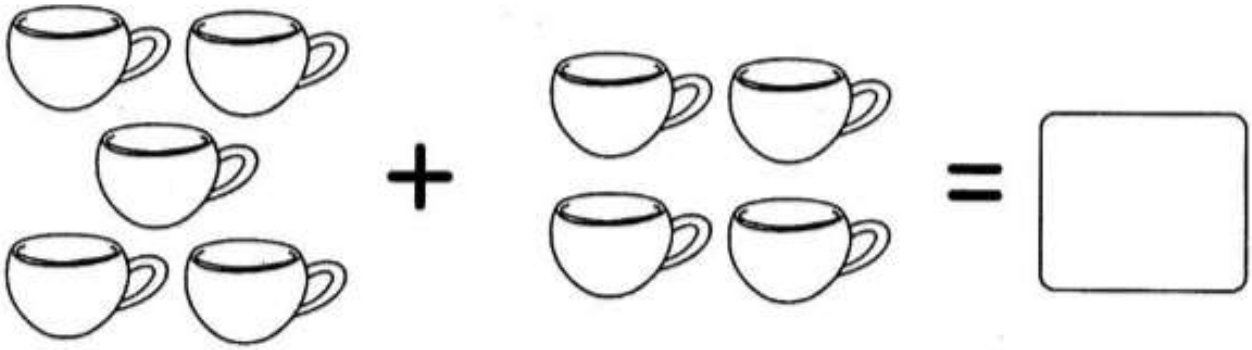

ВЕСЁЛЫЙ СЧЁТ

Реши примеры

pad-lapitka

Задание 4

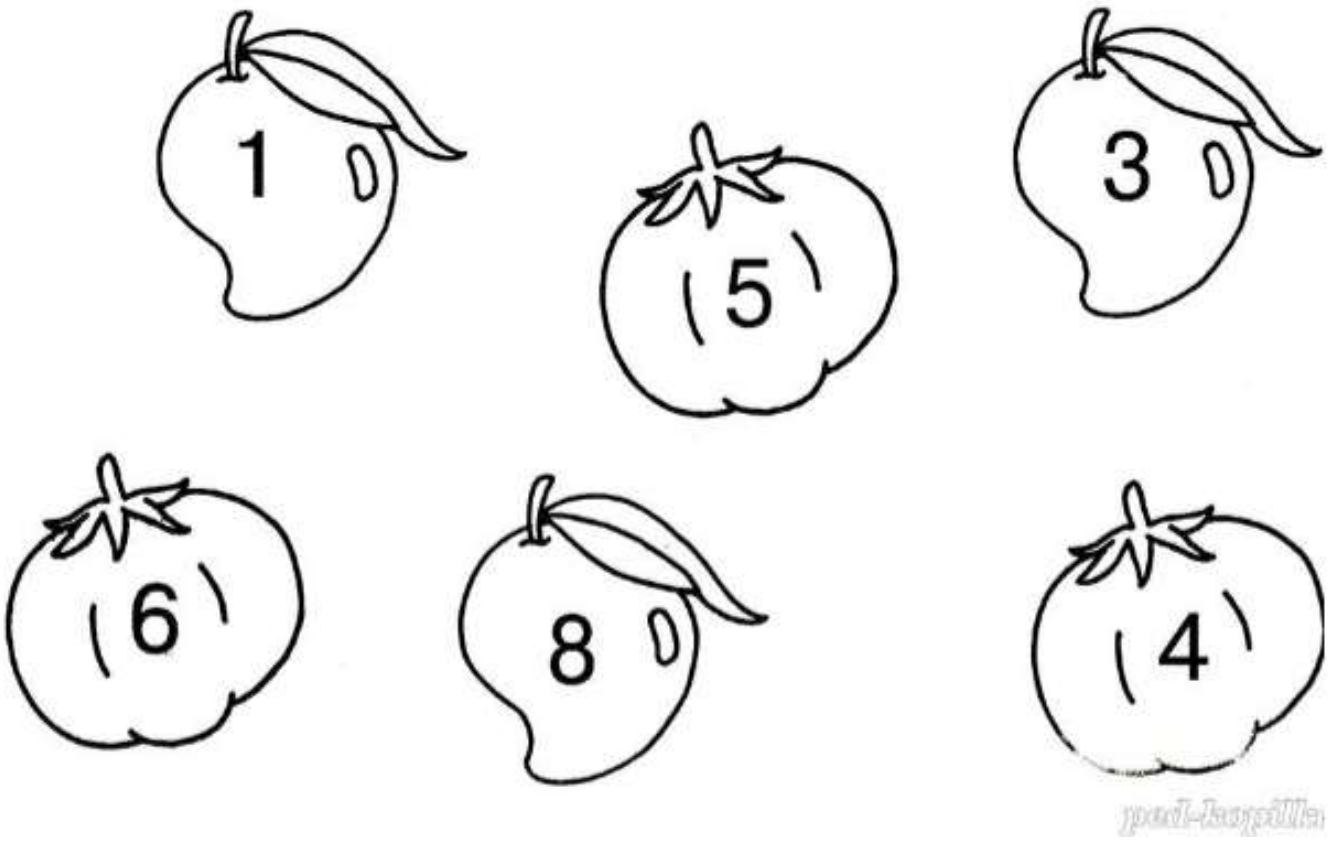

ФРУКТОВЫЙ СЧЁТ

Раскрась пары фруктов, сумма чисел на которых равна 9

Задание 5

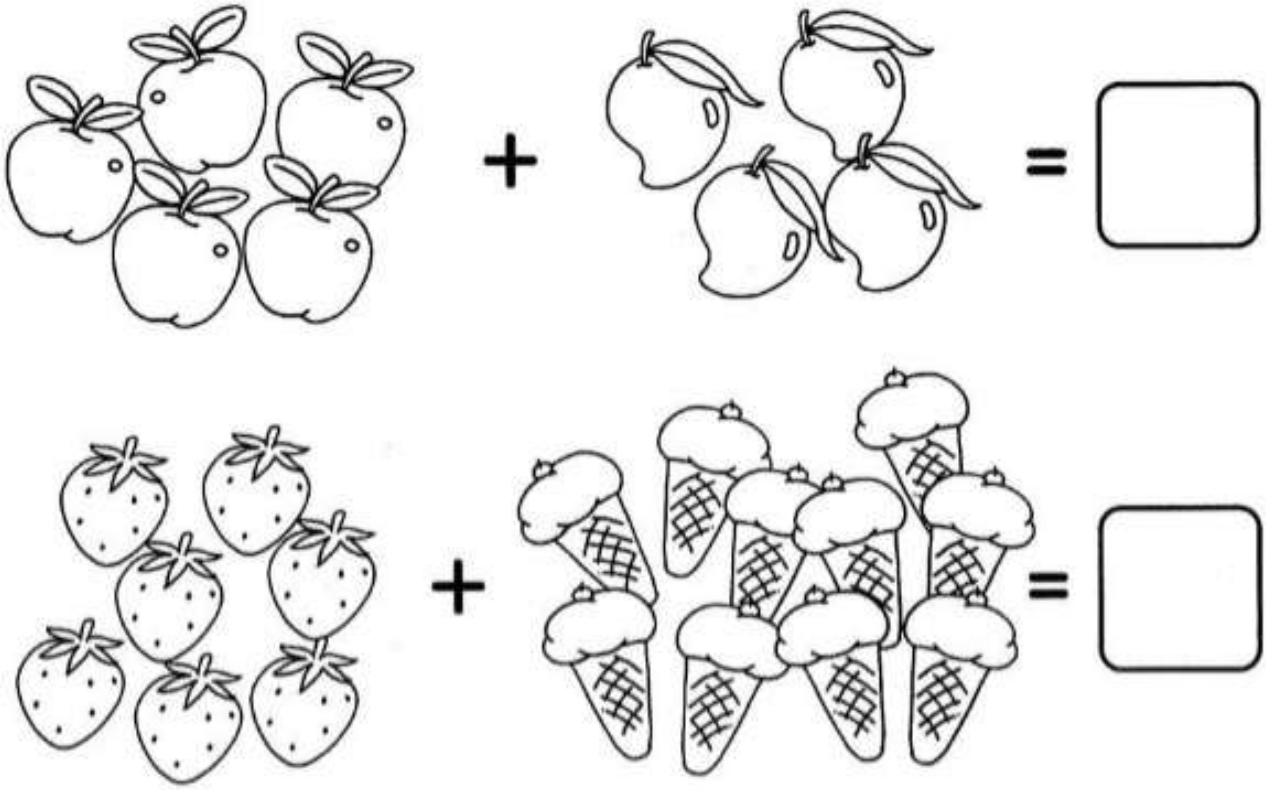

СЧИТАЛОЧКА

Реши примеры.

ped-kopilka

Задание 6

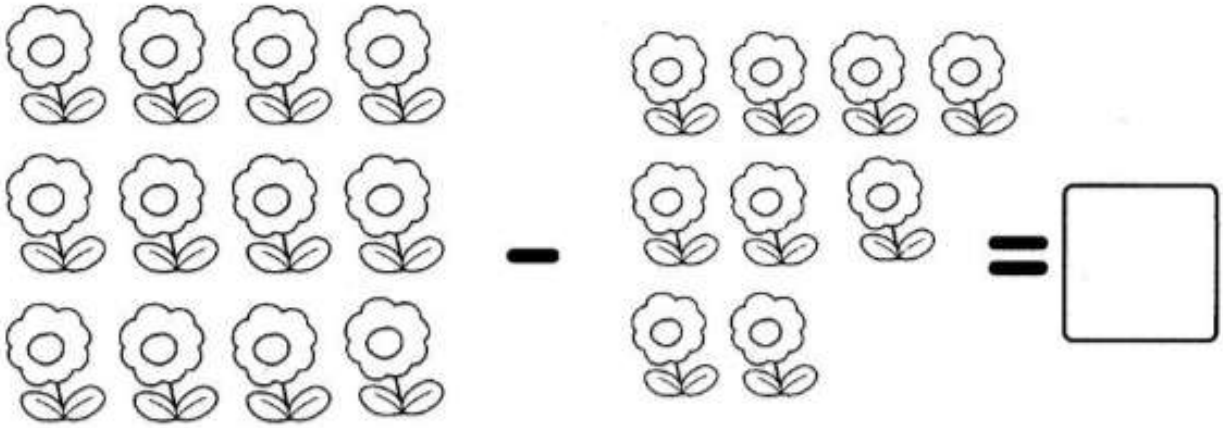

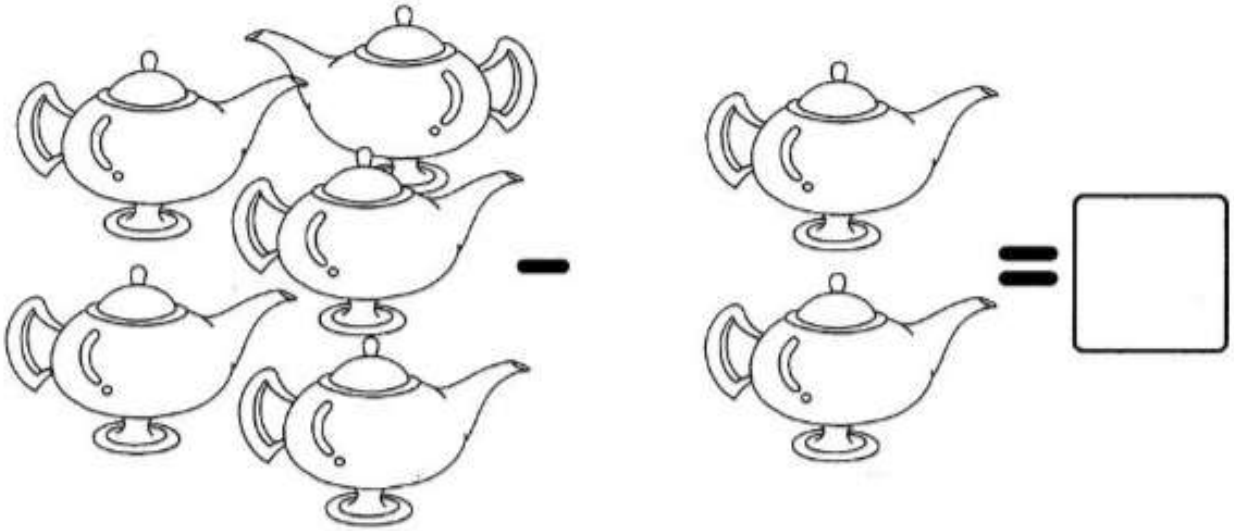

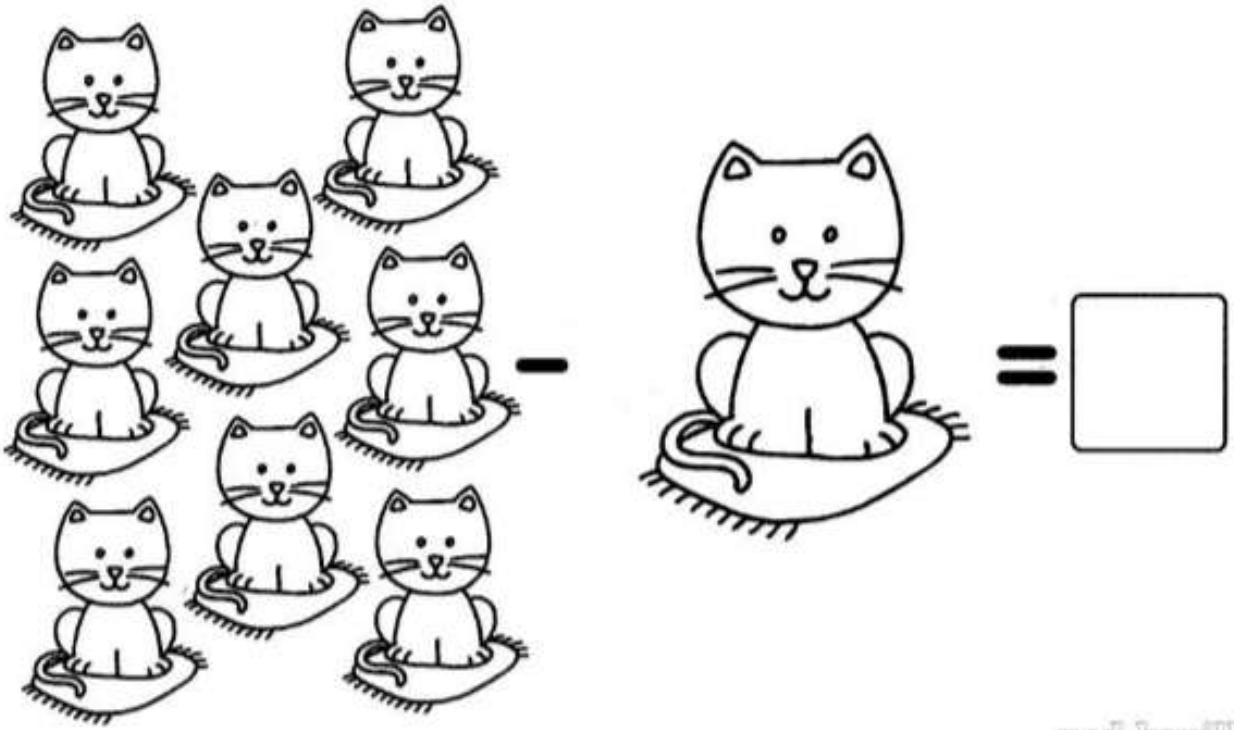

СЧИТАЛОЧКА

Реши примеры

ped-kopilka

Задание 7

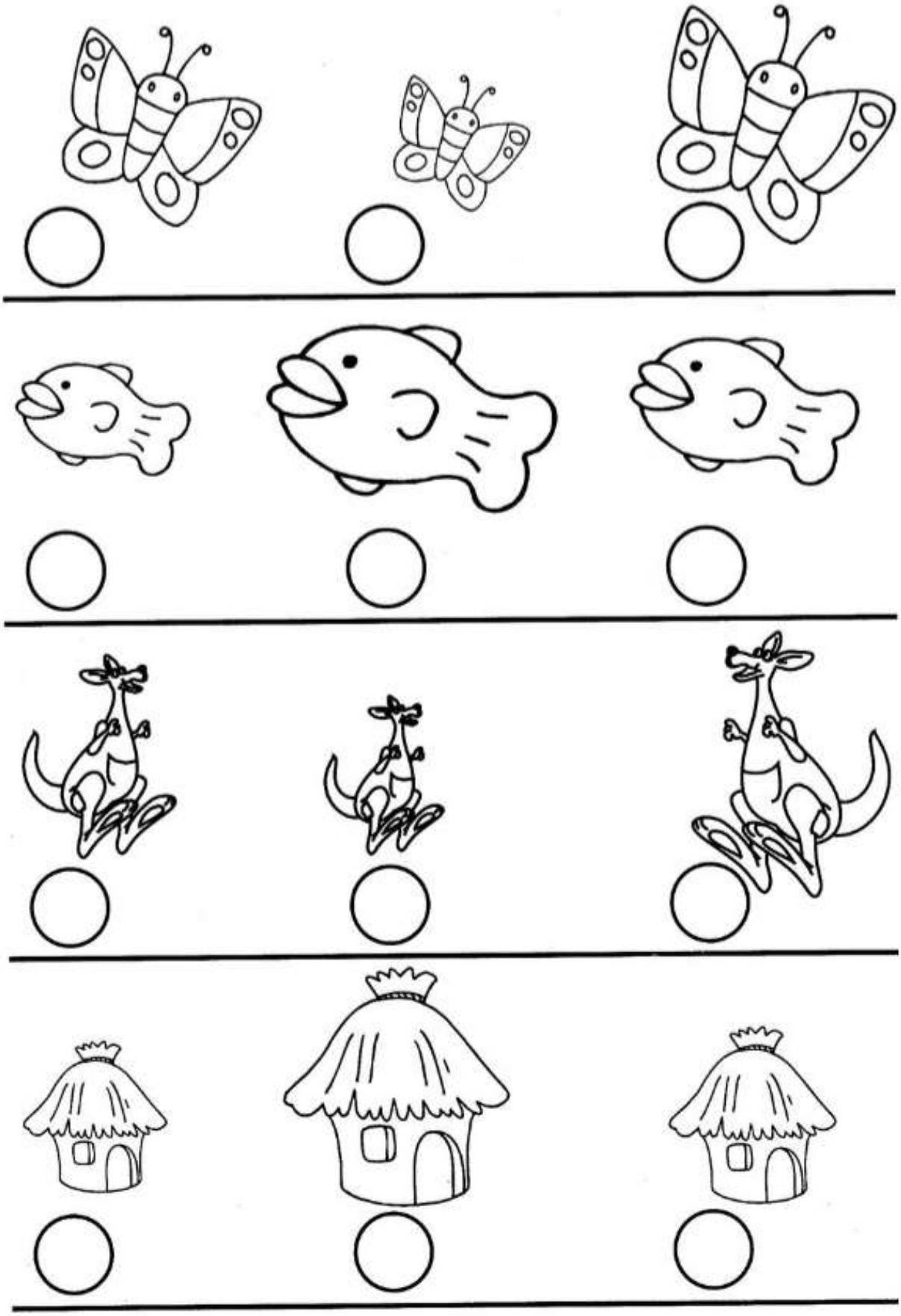

БОЛЬШОЙ И МАЛЕНЬКИЙ

В каждом ряду пронумеруй картинки от самой маленькой до самой большой

Задание 8

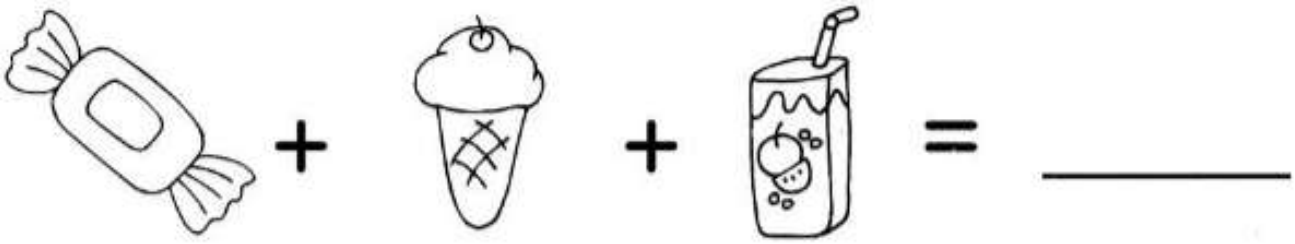

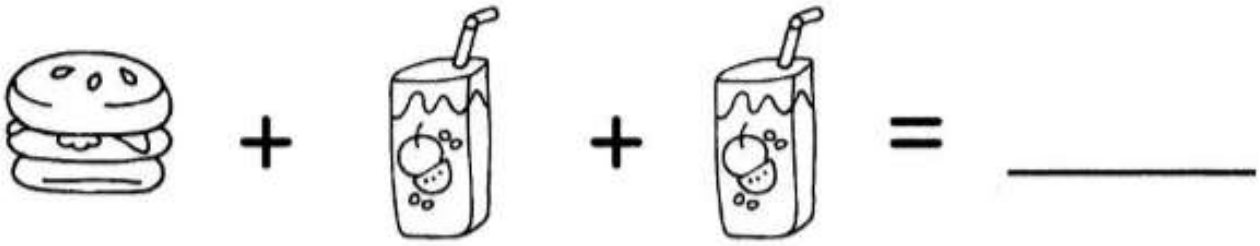

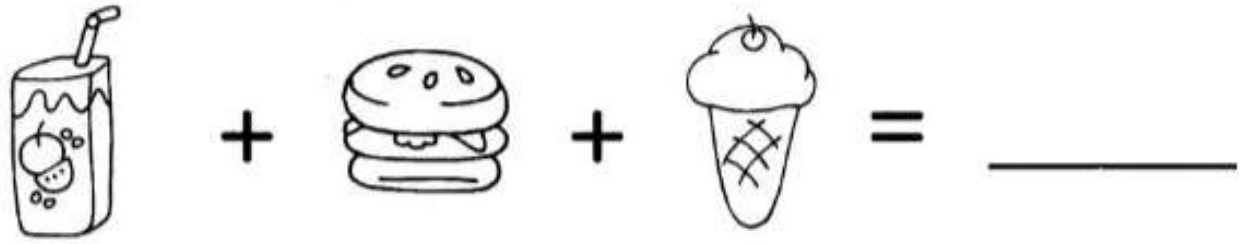

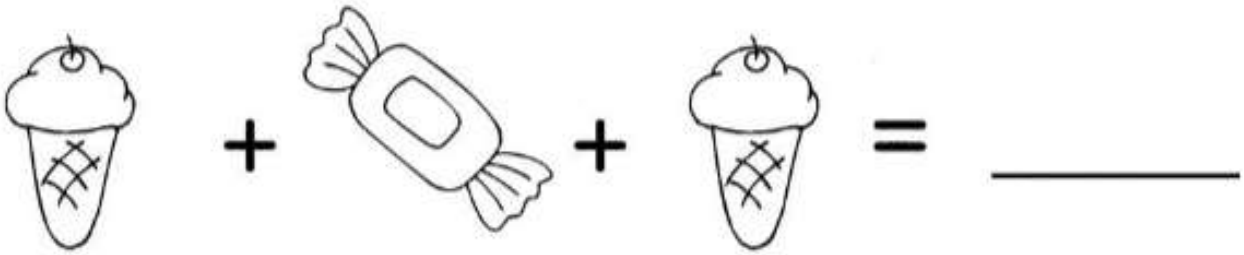

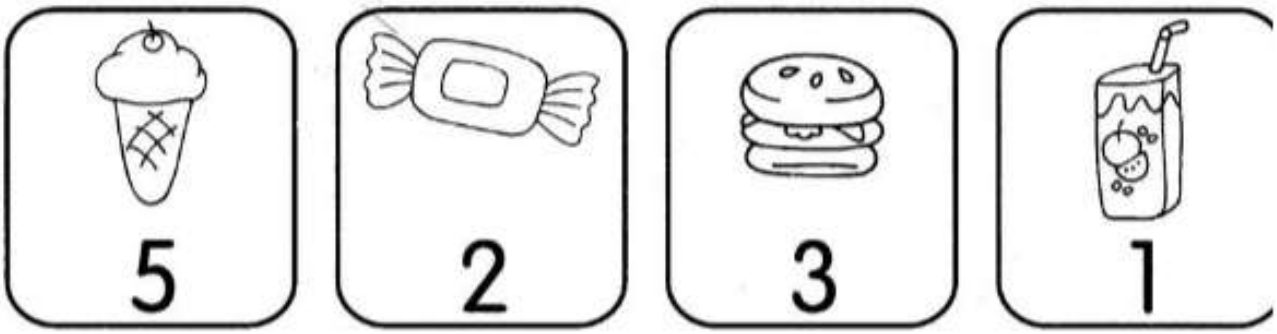

ВКУСНАЯ СЧИТАЛОЧКА

Реши примеры, используя подсказки в рамках.

ped-kopilka

Задание 9

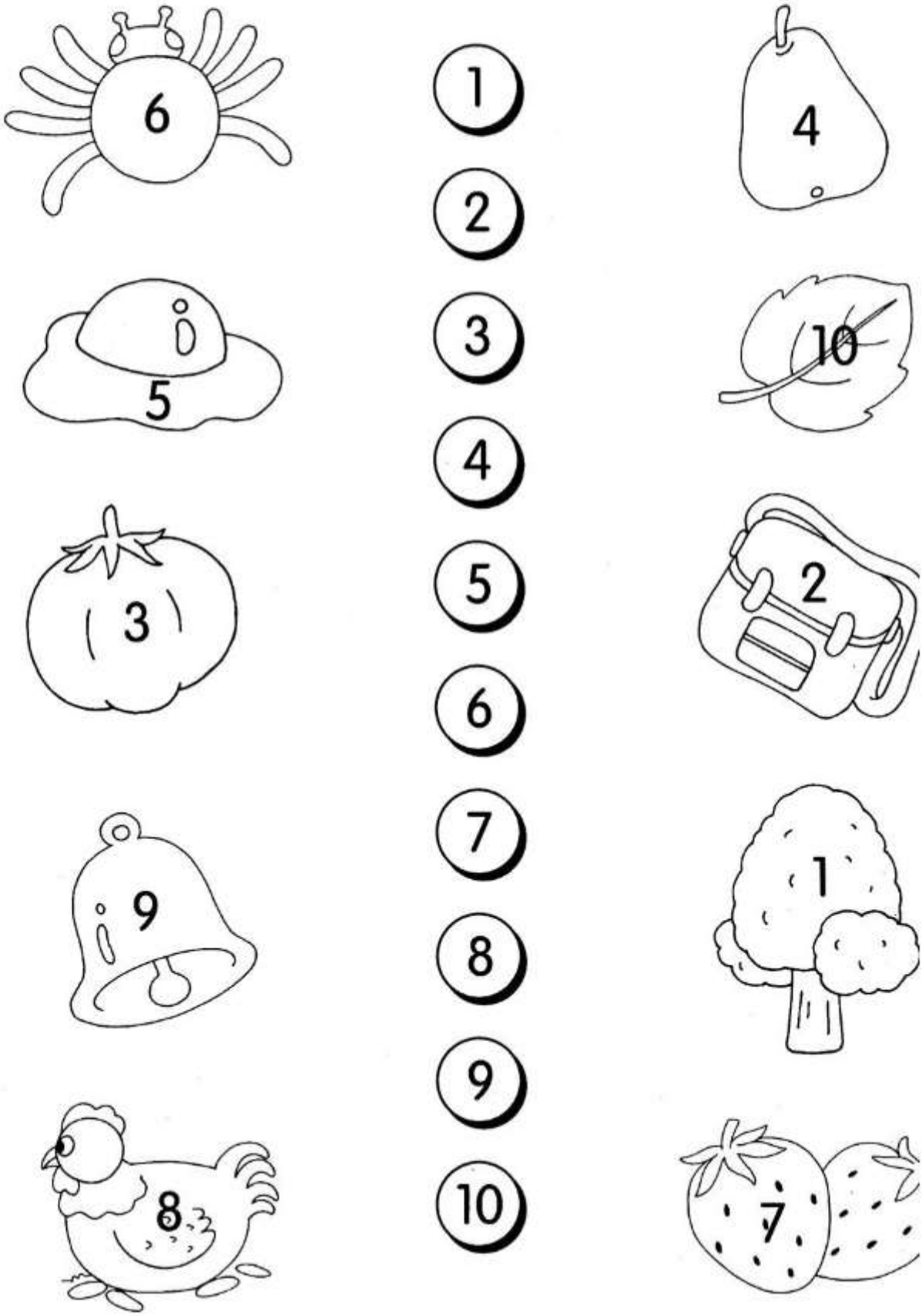

СЧИТАЛОЧКА

Соедини кружочек с цифрой и картинку, на которой написана такая же цифра.

ped-kopilka

ped-kopilka

Задание 10

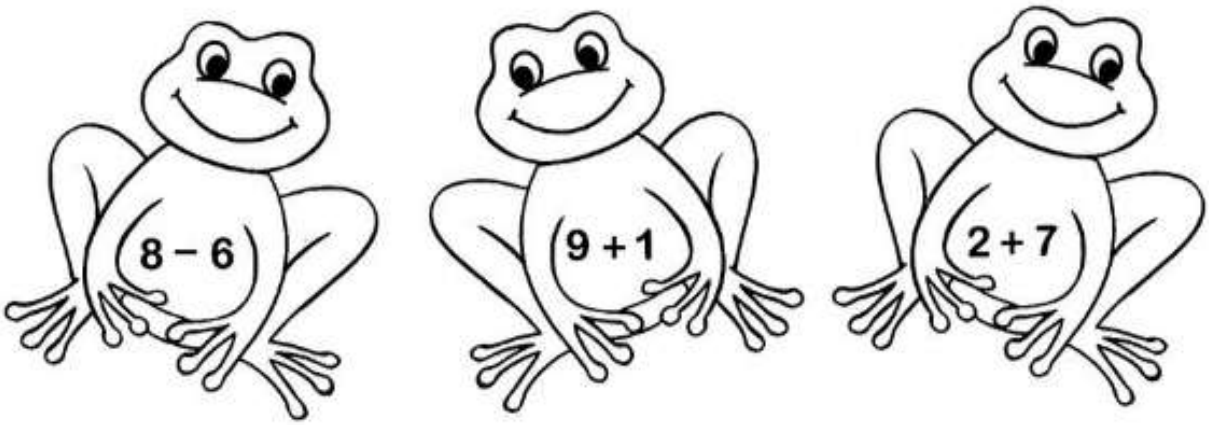

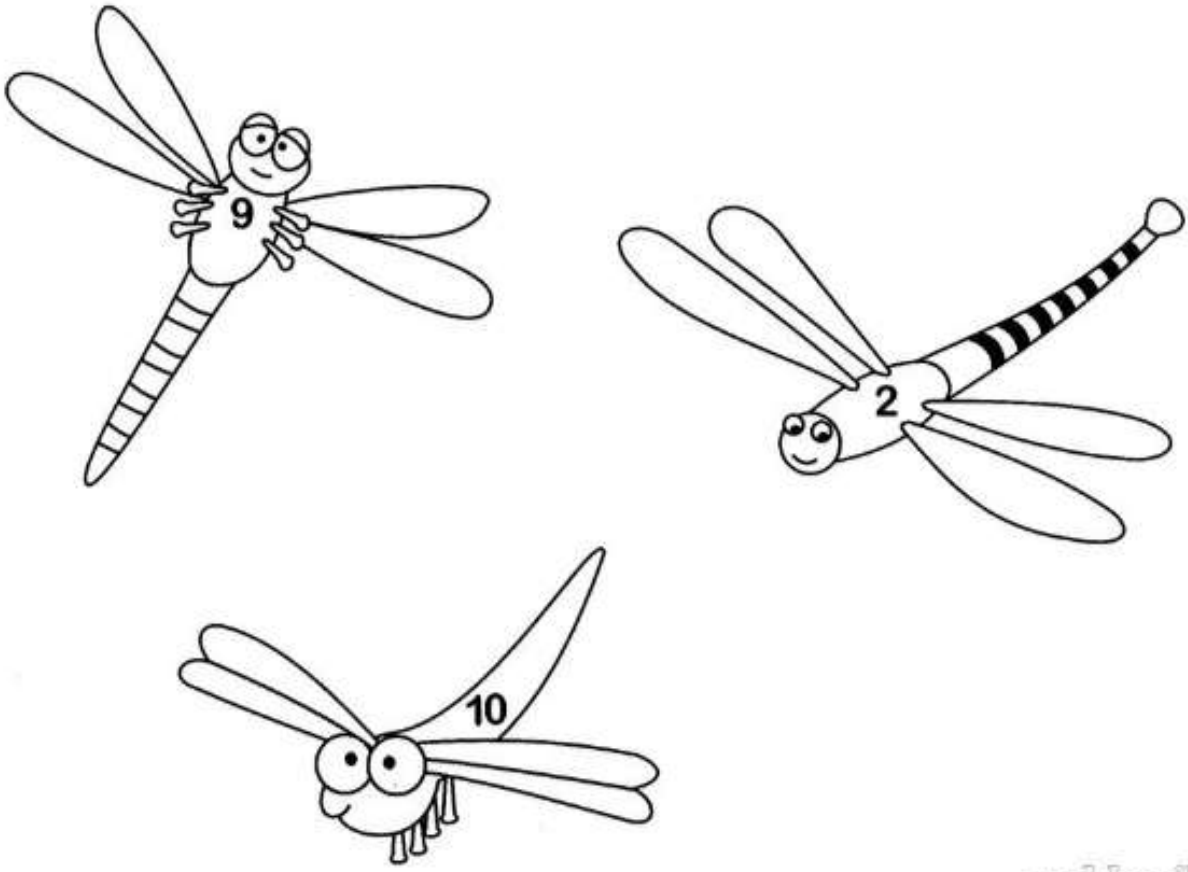

СЧИТАЛОЧКА

Реши примеры и соедини линиями стрекоз и лягушек.

ped-kopilka